Que peux –tu dire des pommes ?
Que peux – tu dire des poires ?

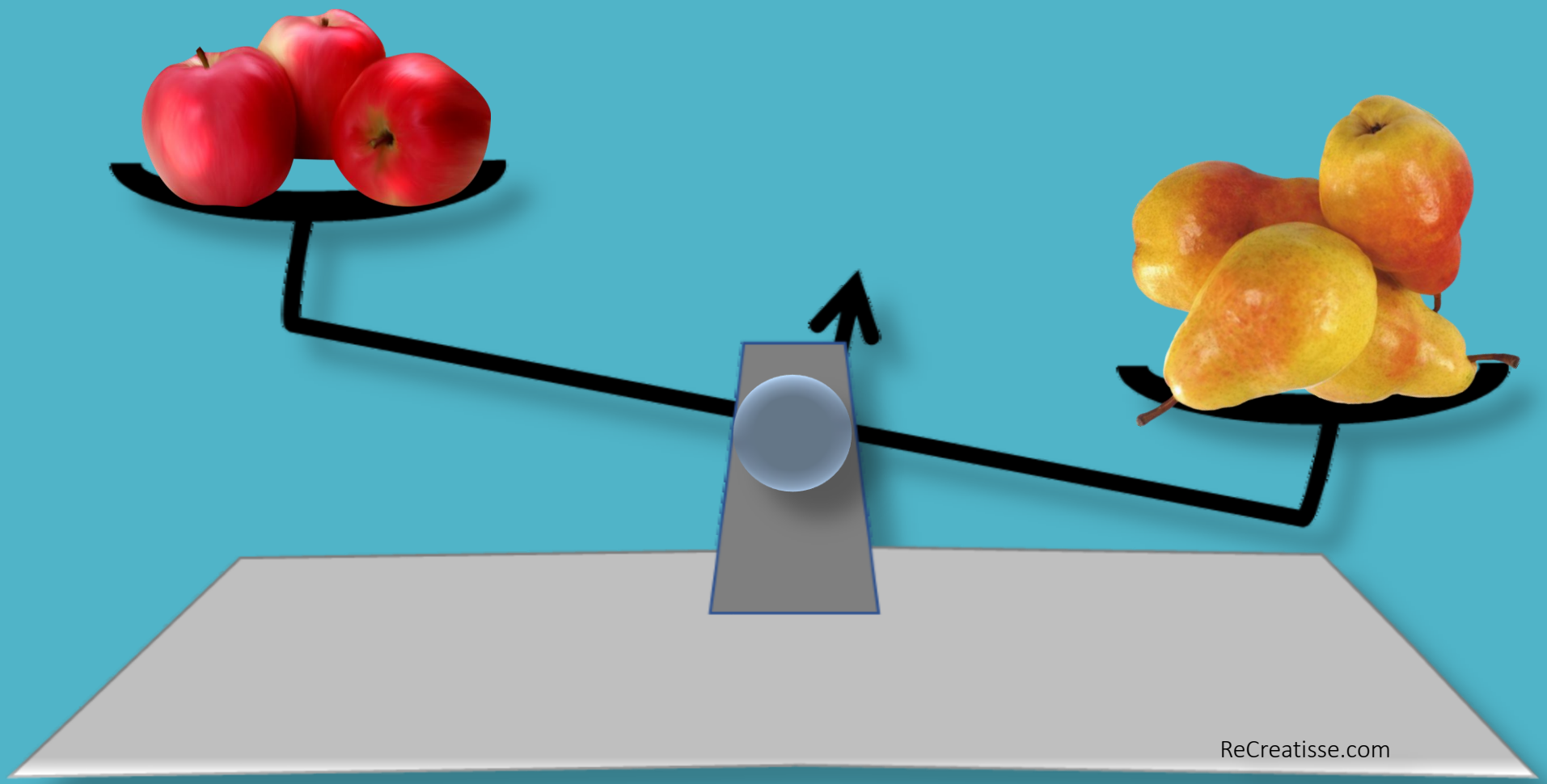

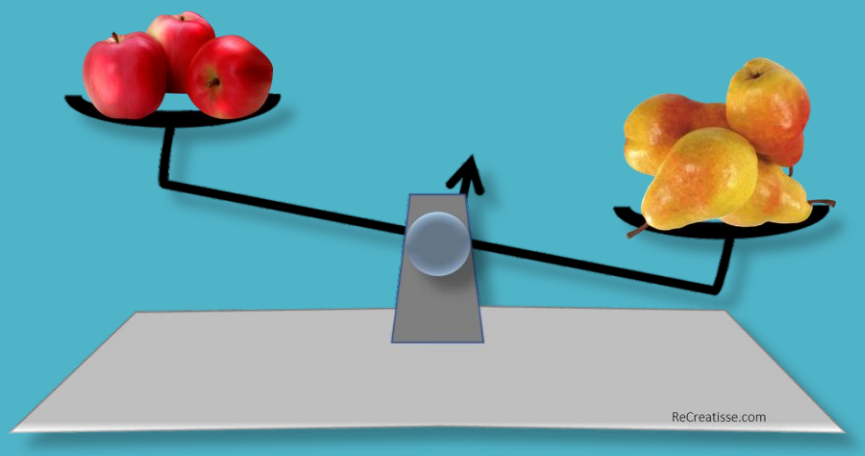

This work is licensed under a Creative Commons Attribution-NonCommercial-ShareAlike 4.0 International License.

Les pommes sont plus légères que les poires.
Les poires sont plus lourdes que les pommes.

This work is licensed under a Creative Commons Attribution-NonCommercial-ShareAlike 4.0 International License.

Que peux –tu dire du citron et de la poire ?

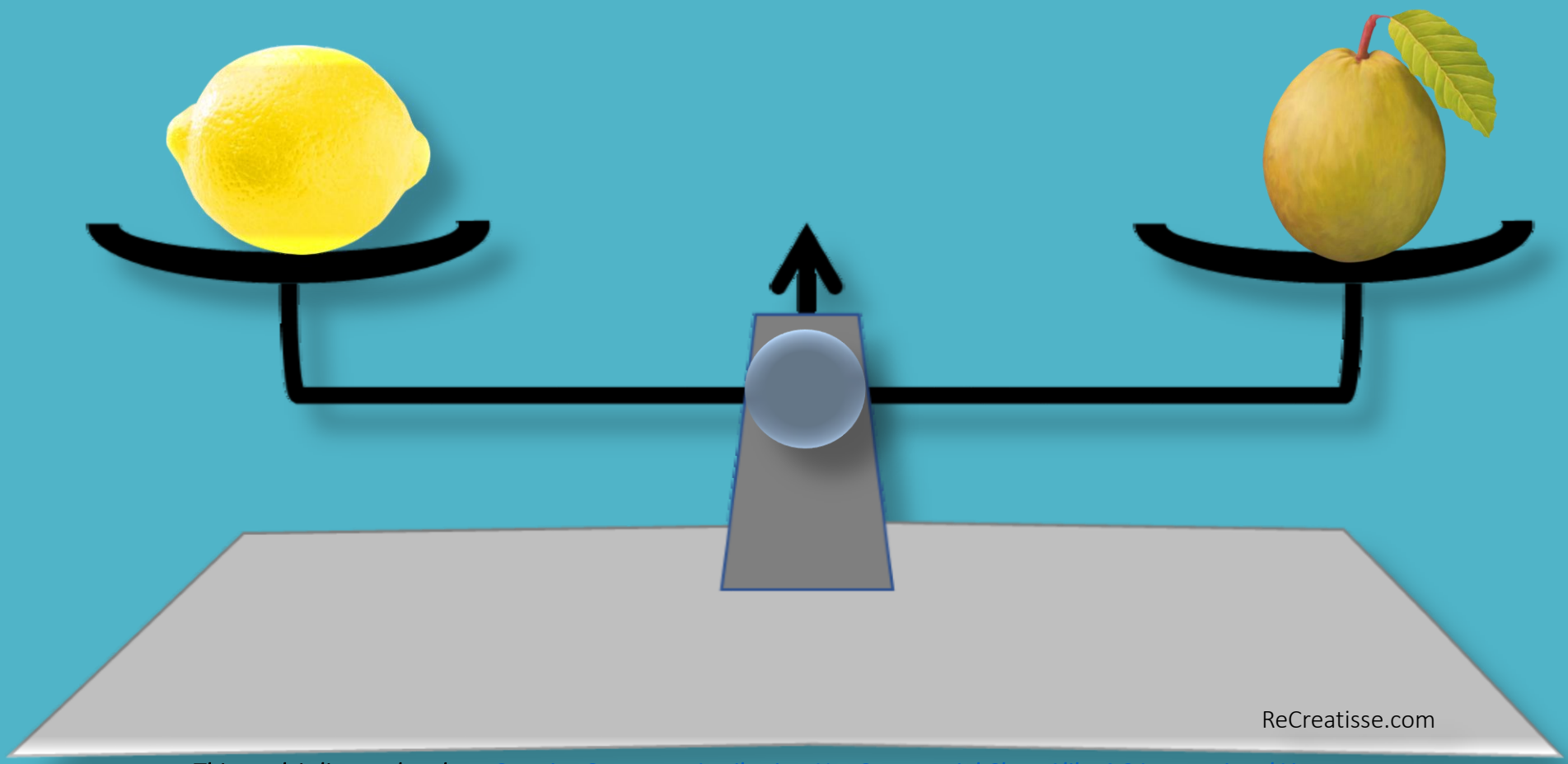

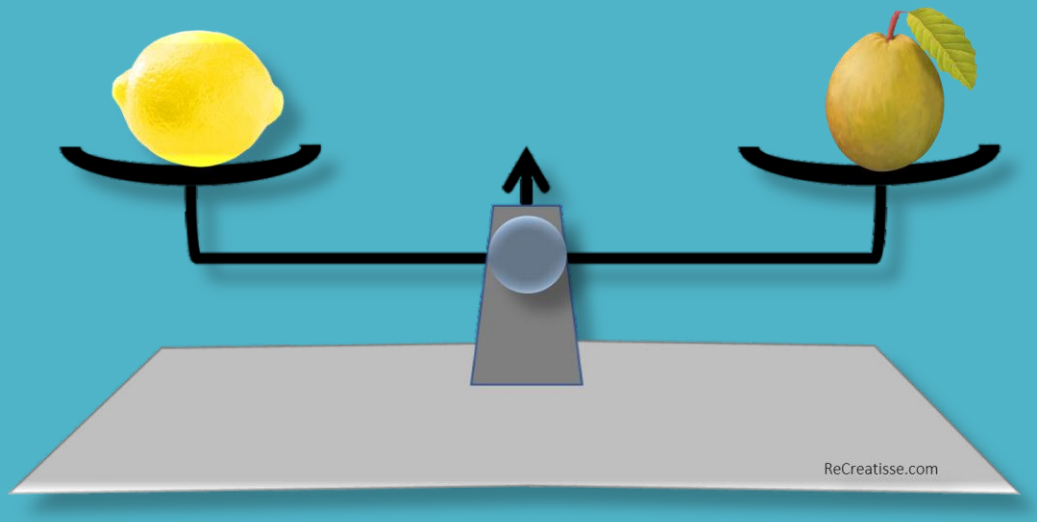

This work is licensed under a Creative Commons Attribution-NonCommercial-ShareAlike 4.0 International License.

Le citron et la poire ont la même masse.

This work is licensed under a Creative Commons Attribution-NonCommercial-ShareAlike 4.0 International License.

Que peux –tu dire du saladier ?
Que peux – tu dire du panier ?

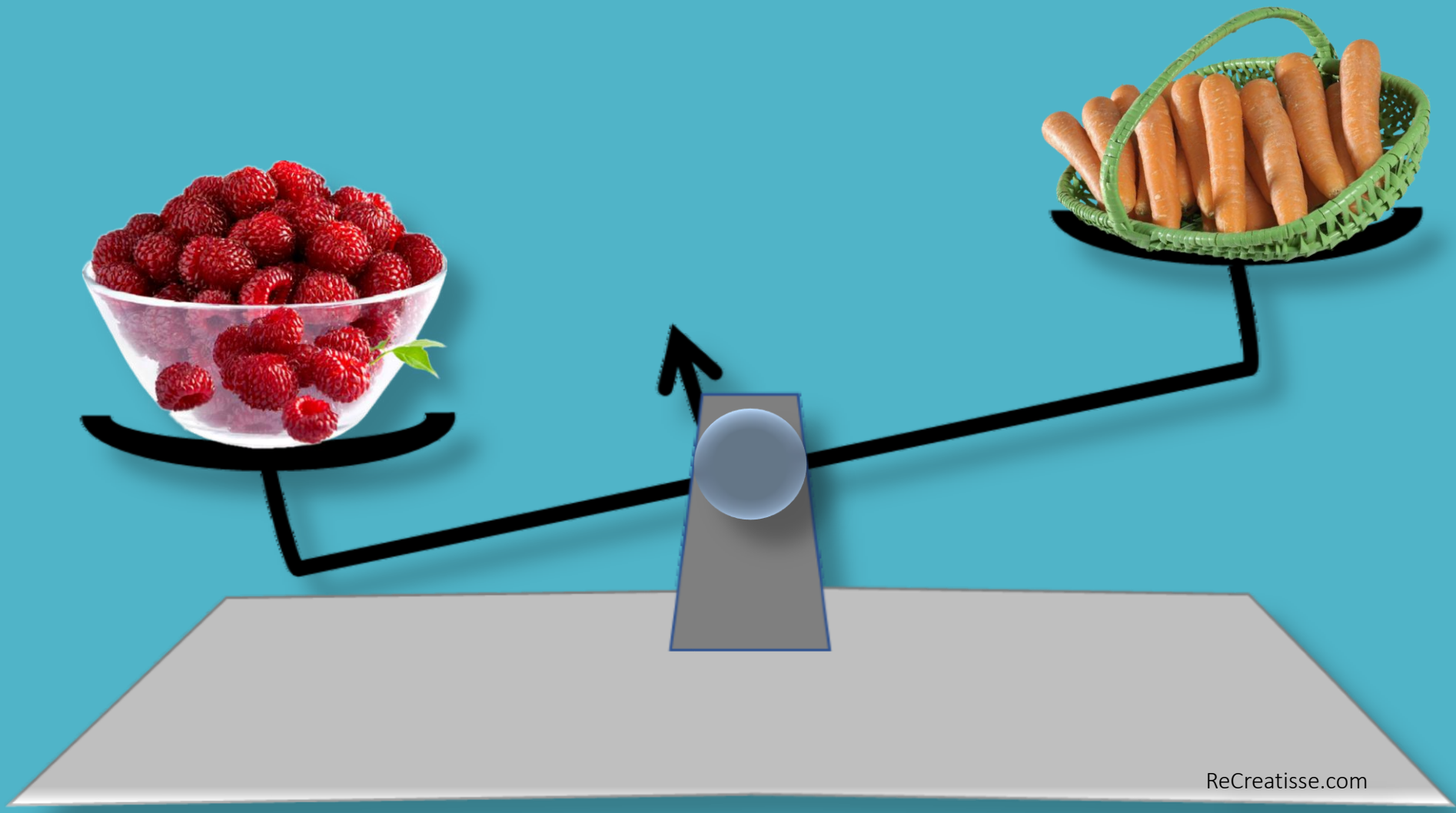

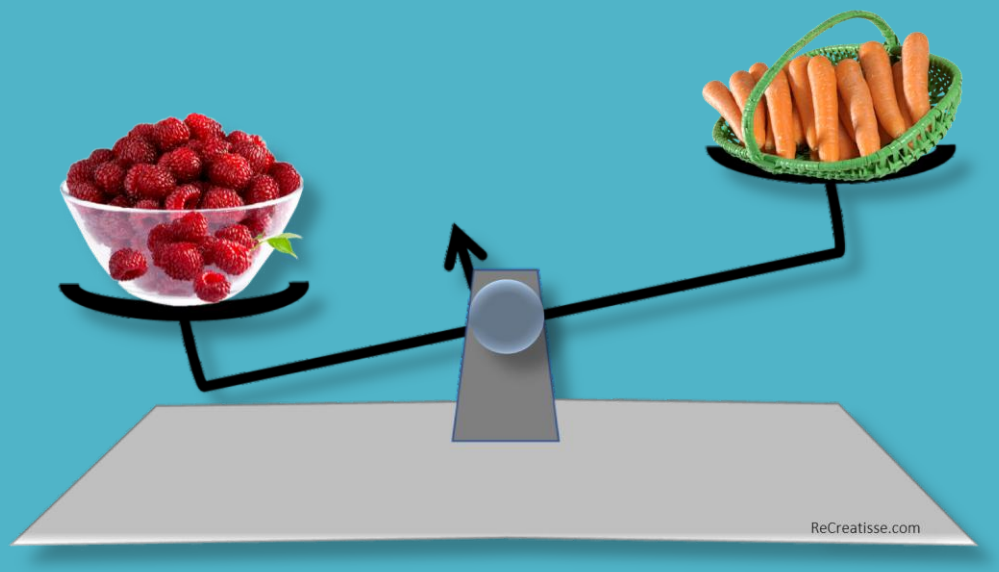

This work is licensed under a Creative Commons Attribution-NonCommercial-ShareAlike 4.0 International License.

Le saladier est plus lourd que le panier.
Le panier est plus léger que le saladier.

This work is licensed under a Creative Commons Attribution-NonCommercial-ShareAlike 4.0 International License.

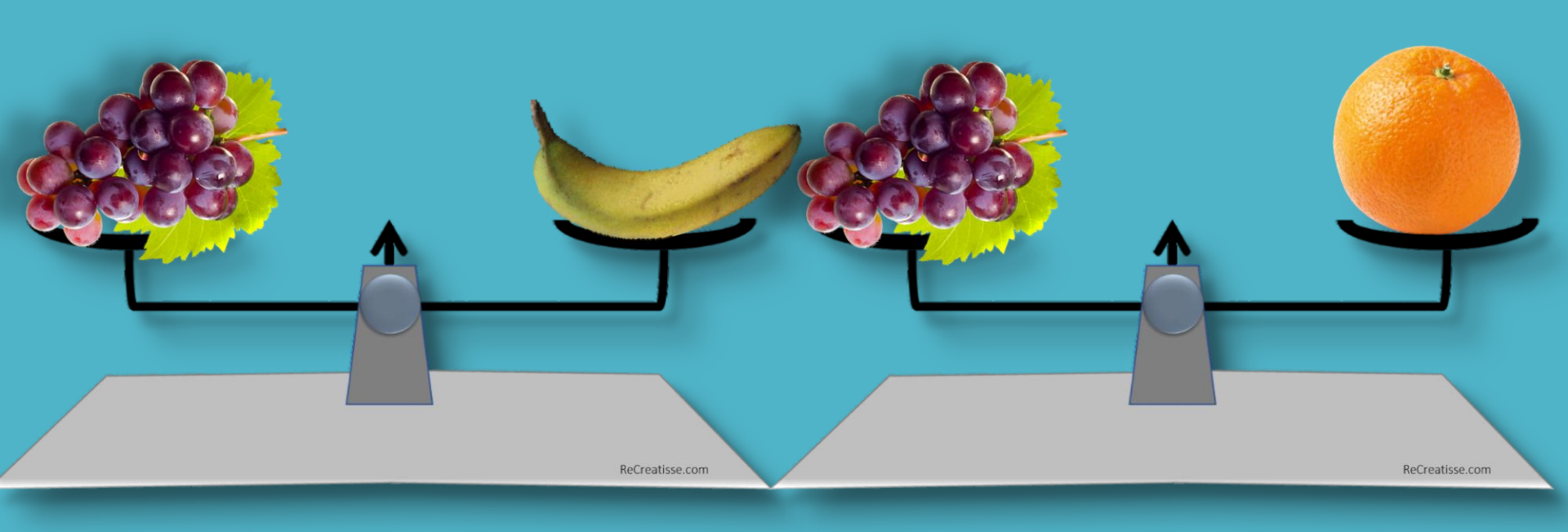

La banane et l’orange ont – elles la même masse ?

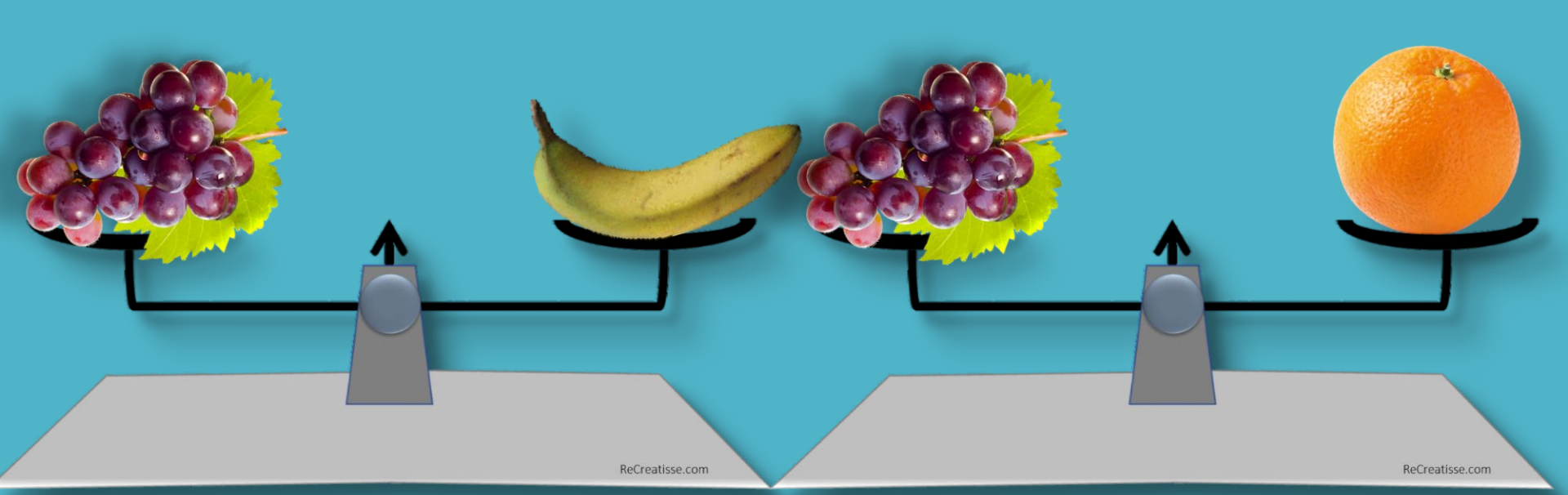

ReCreatisse.com

This work is licensed under a Creative Commons Attribution-NonCommercial-ShareAlike 4.0 International License.

OUI

La banane a la même masse que le raisin.
L'orange a la même masse que le raison.
La banane a la même masse que l'orange.

ReCreatisse.com

This work is licensed under a Creative Commons Attribution-NonCommercial-ShareAlike 4.0 International License.

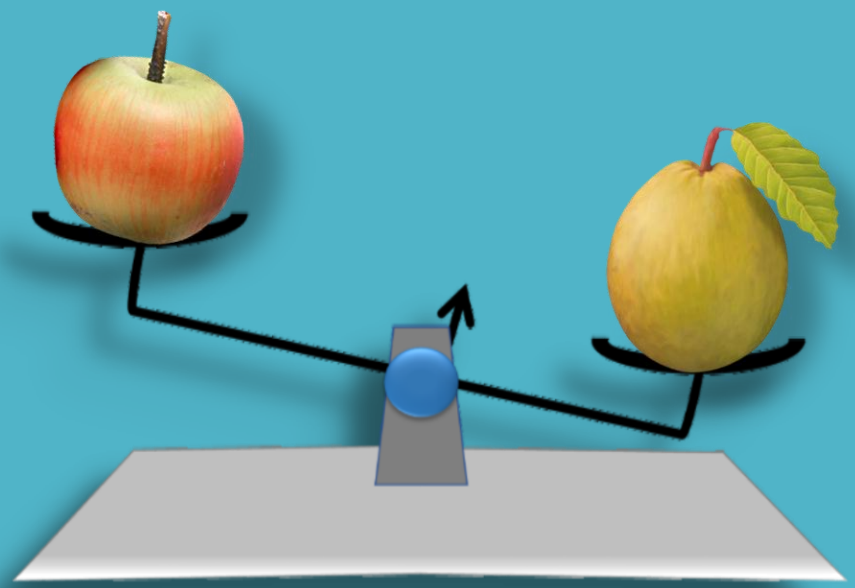

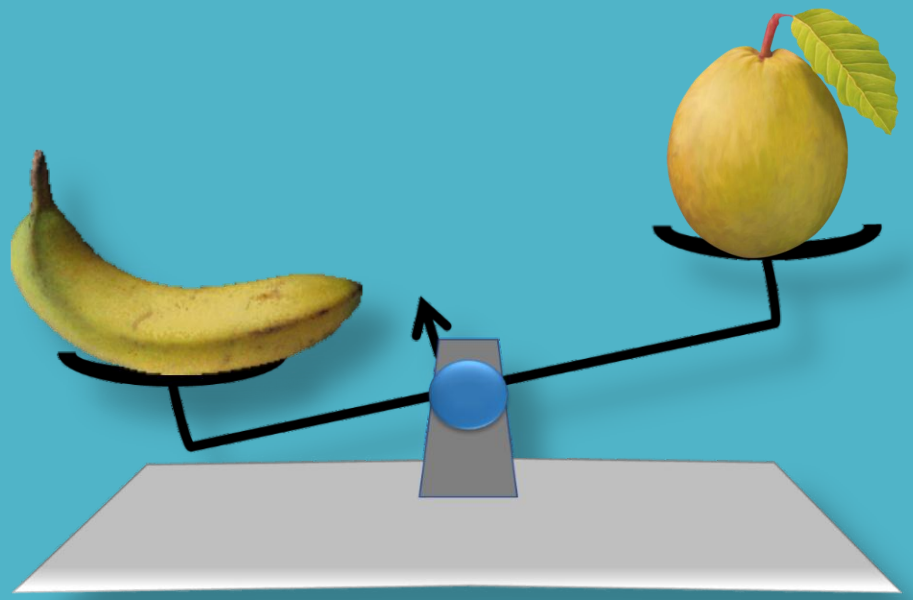

Que peux –tu dire de la pomme ?
Que peux – tu dire de la poire ?
Que peux – tu dire de la banane ?

ReCreatisse.com

This work is licensed under a Creative Commons Attribution-NonCommercial-ShareAlike 4.0 International License.

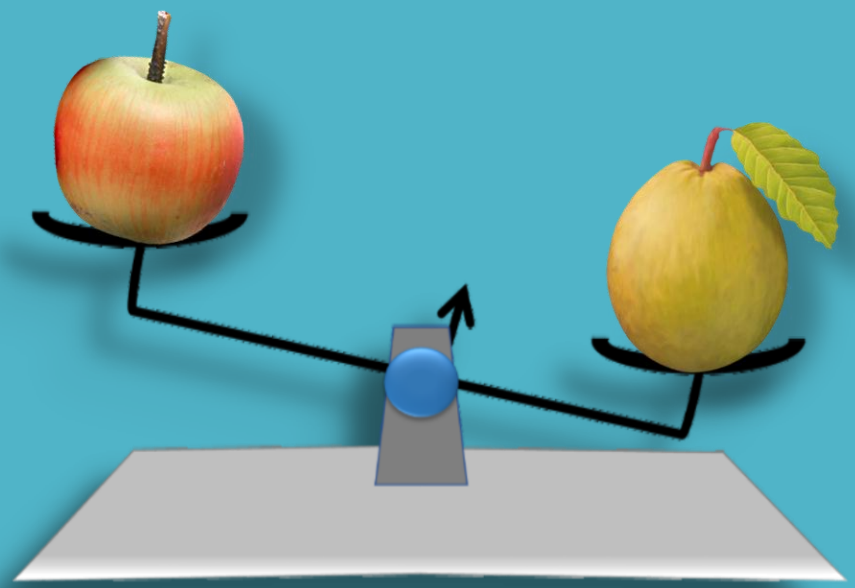

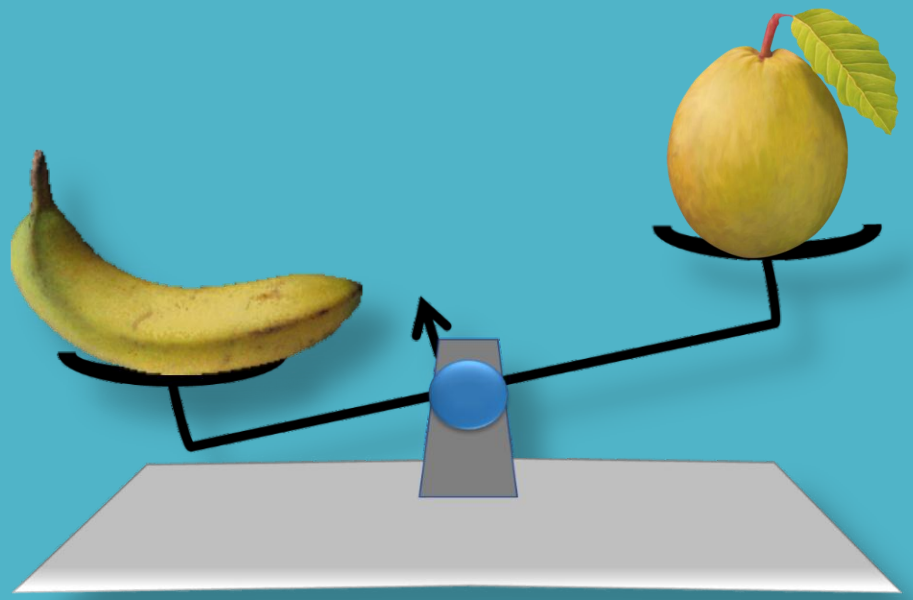

La pomme est plus légère que la poire.
La pomme est plus légère que la banane.
La poire est plus lourde que la pomme.
La poire est plus légère que la banane.
La banane est plus lourde que la poire.
La banane est plus lourde que la pomme.

ReCreatisse.com

This work is licensed under a Creative Commons Attribution-NonCommercial-ShareAlike 4.0 International License.

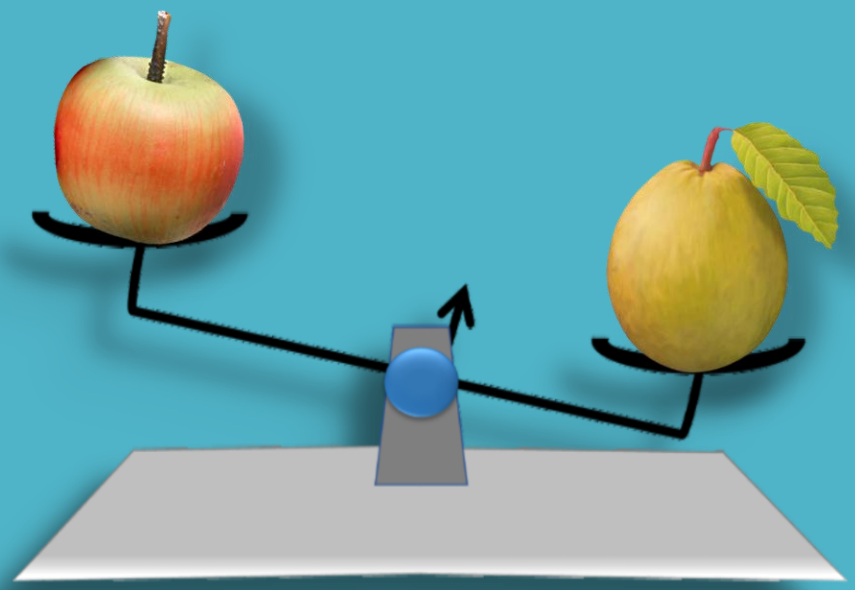

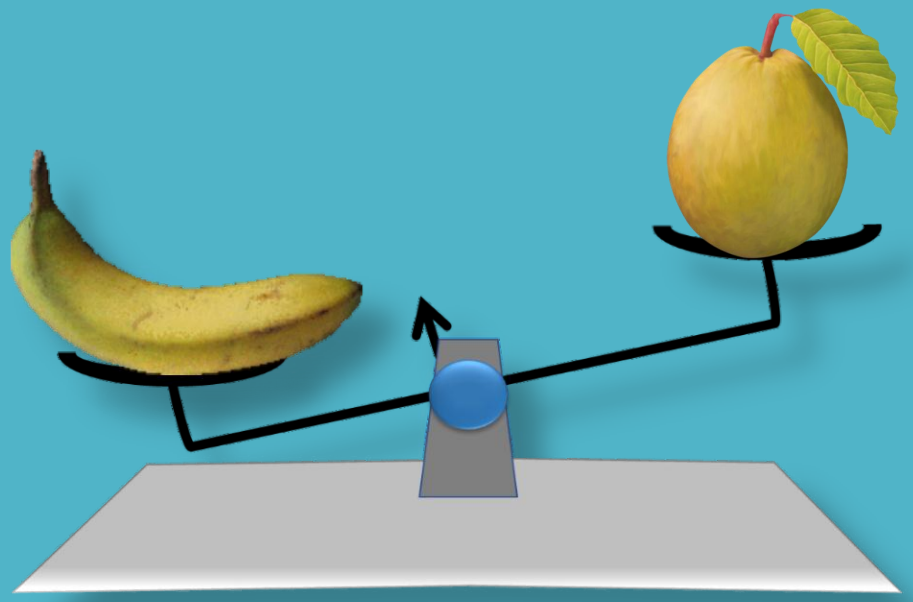

Range ces fruits du plus lourd au plus léger :

1.....

2.....

3.....

ReCreatisse.com

This work is licensed under a Creative Commons Attribution-NonCommercial-ShareAlike 4.0 International License.

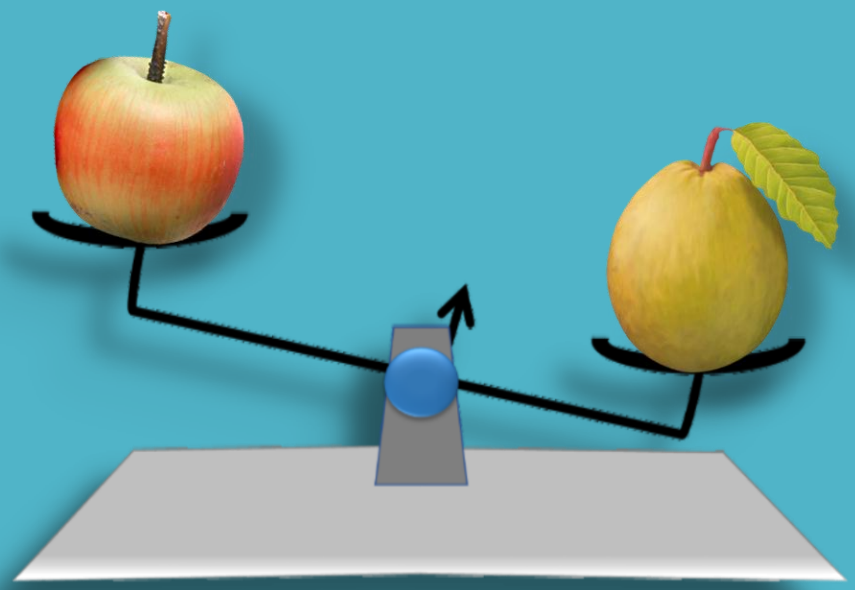

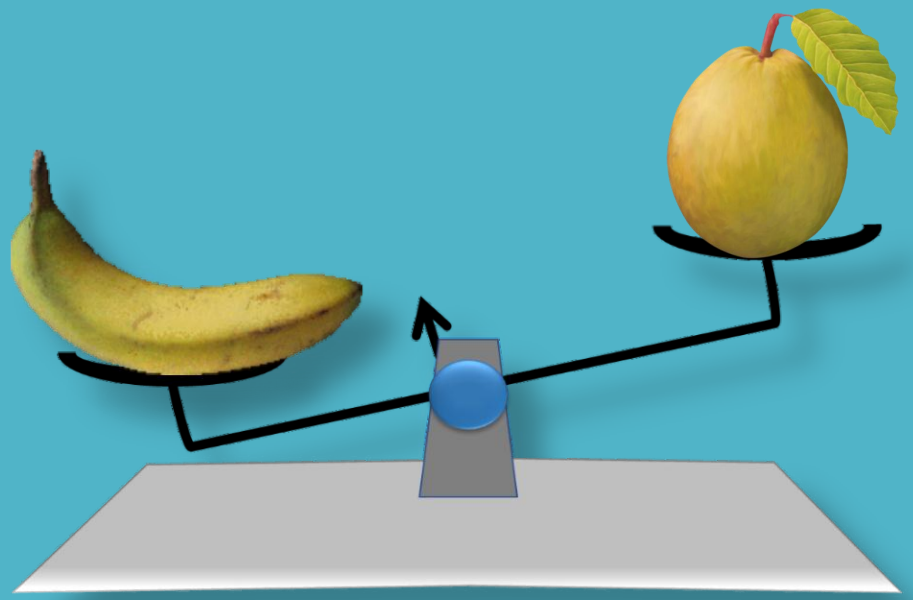

Range ces fruits du plus lourd au plus Léger :

1 BANANE

2 POIRE

3 POMME

ReCreatisse.com

This work is licensed under a Creative Commons Attribution-NonCommercial-ShareAlike 4.0 International License.