DEFI MATHS 1

NIVEAU 1

Numération :

Complète ce tableau avec des nombres en sachant que :

1 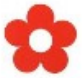 = 1 dizaine 1 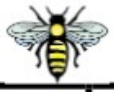 = 1 unité

	+	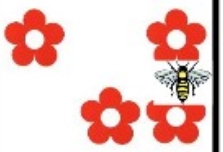	=	
+		−		+
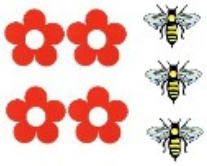	−	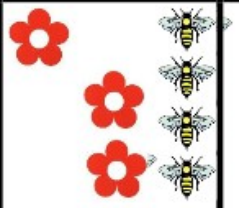	=	
=		=		=
	+		=	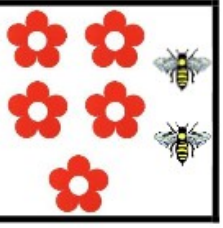

Niveau 2

Numération :

Complète ce tableau avec des nombres en sachant que :

1 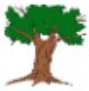 = 1 centaine 1 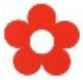 = 1 dizaine 1 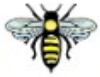 = 1 unité

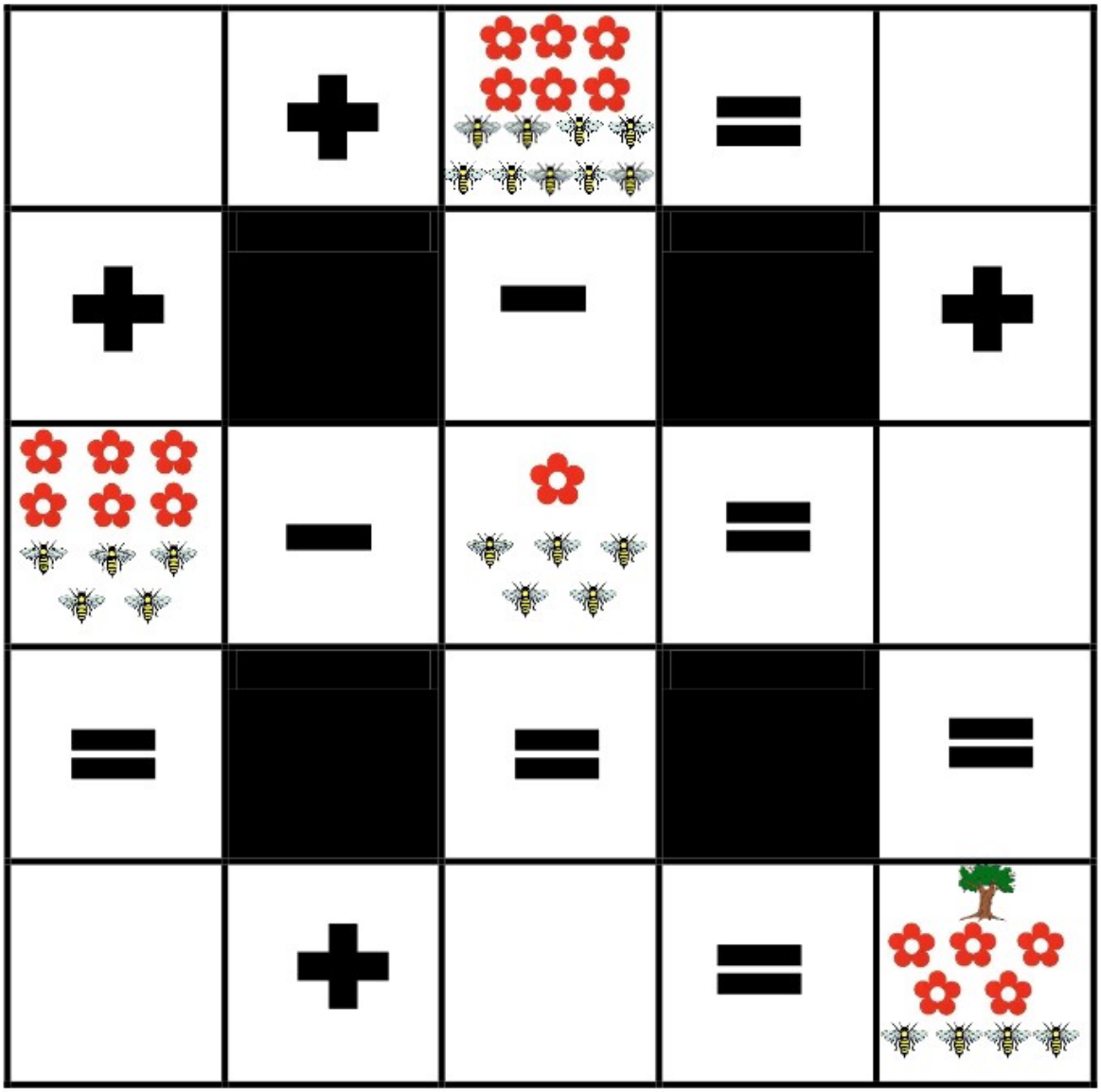